MESOPOTÀMIA I EGIPTE

Pàgs. 152

1.-

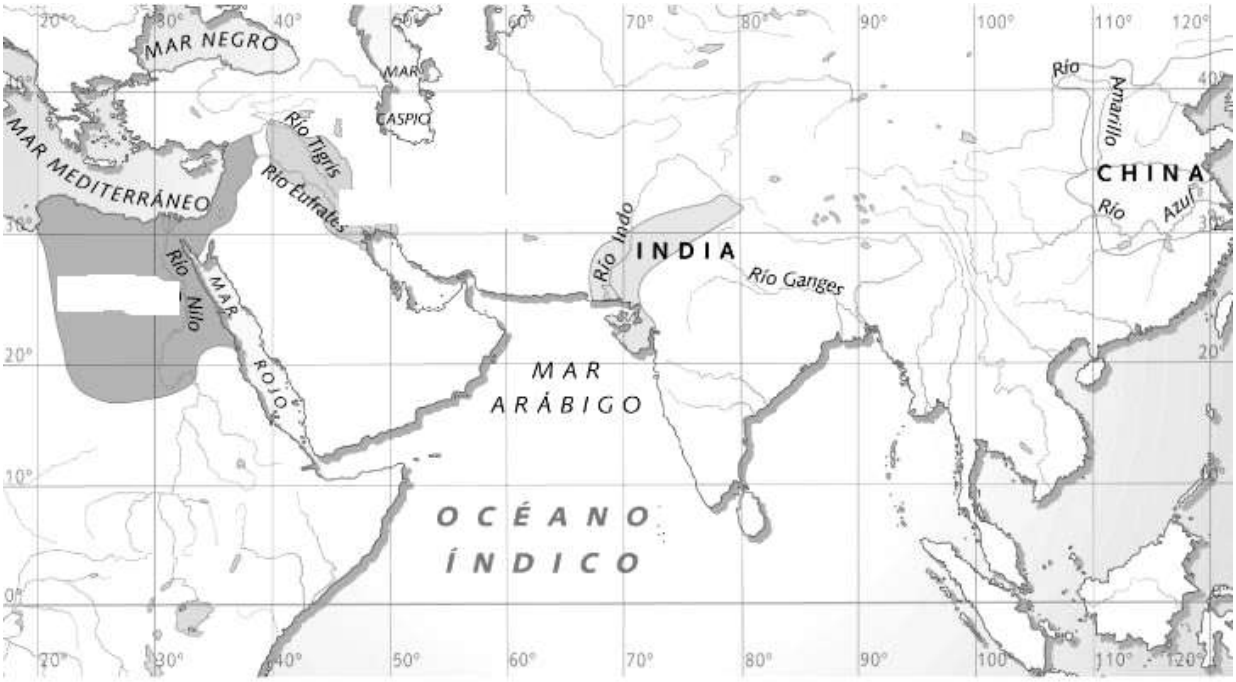

Fixa't en el mapa i escriu els noms de MESOPOTÀMIA i EGIPTE. Pinta Egipte de color vermell i Mesopotàmia de color groc.

LEYENDA

- Civilización egipcia
- Civilización mesopotámica
- Civilización india
- Civilización china

Pàgs. 154-155

2.-A on va sorgir la primera civilització urbana ? ...

3.- Què eren les ciutats estat?

4.- Quines varen ser les primeres ciutats? ...

5.- Com eren aquestes primeres ciutats?

6.- De què treballaven els seus primers habitants?...

7.- Què va permetre la prosperitat agrícola?

8.- Què varen fer els comerciants?

9.- Què era el **ziggurat**?

10.- Què feien els sacerdots?

11.- Com varen aparèixer els monarques (reis) ?

12.- Qui eren els esclaus?

13.- Escriu el nom dels primers imperis mesopotàmics

	3000 a.C.	1800 a.C.	1300 a.C.
CIVILITZACIONS			

14.-

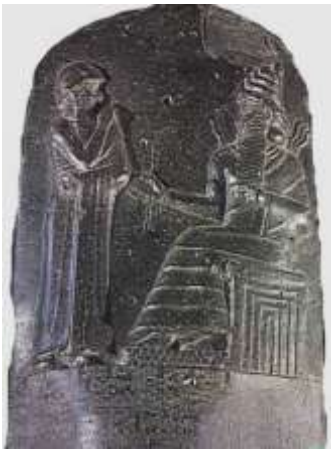

Qui era Hammurabi? ...
Què va fer?

15 .- Quan va néixer l'escriptura ?

16.- Com va sorgir?

17.- En què consistia l'escriptura pictogràfica?

18.-

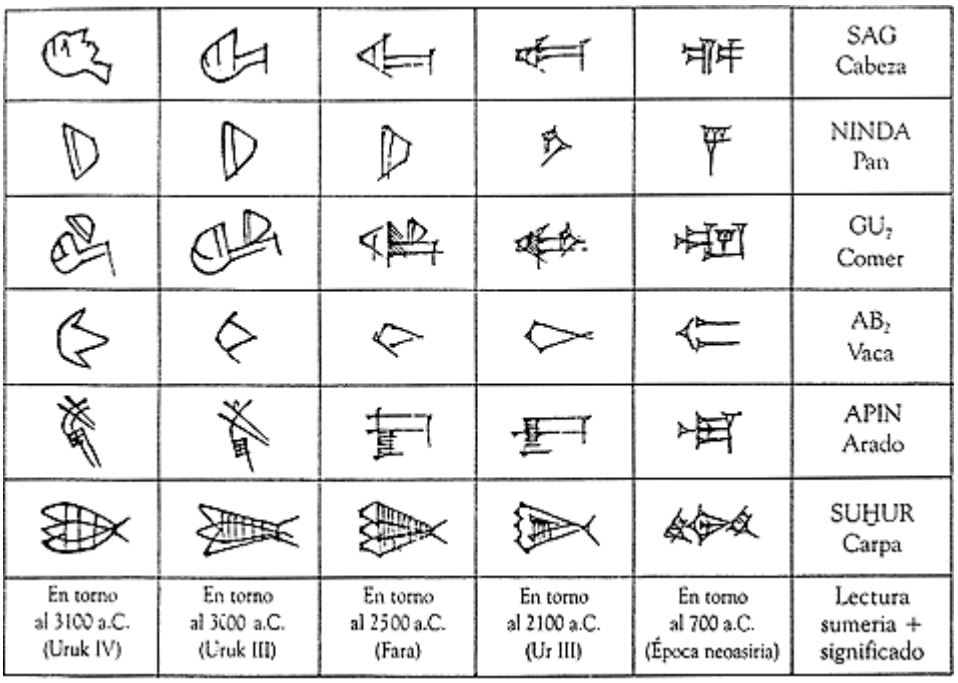

En què consistia l'escriptura cuneïforme ?

19.-

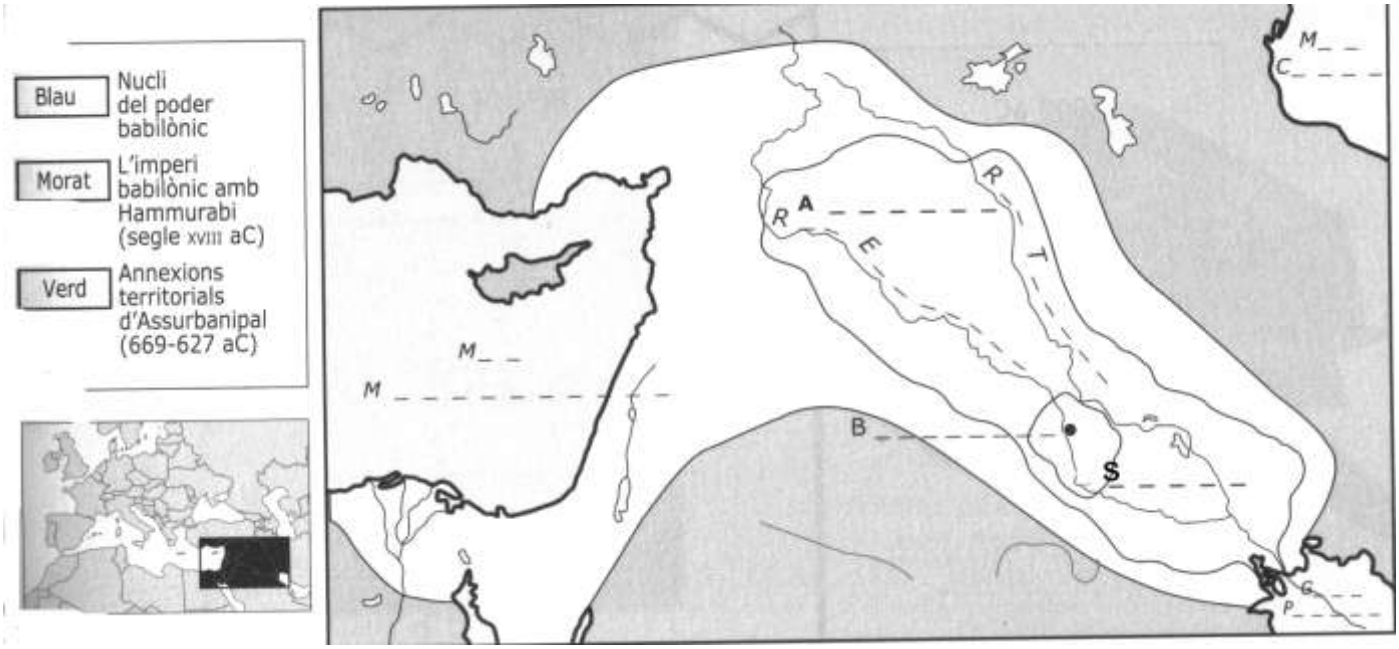

Completa el mapa: SUMER - BABILONIA – ASSIRIA – RIU TIGRIS – RIU EUFRATES – MAR MEDITERRANI

Pàgs. 156 – 157

1.- Quines són les dues aportacions més importants dels mesopotàmics a l'arquitectura ? Dibuixa-les .

2.- Per què havien de fer servir els maons per construir els seus edificis ?

3.- Què era el ziggurat? Com el construïen ?

4.-

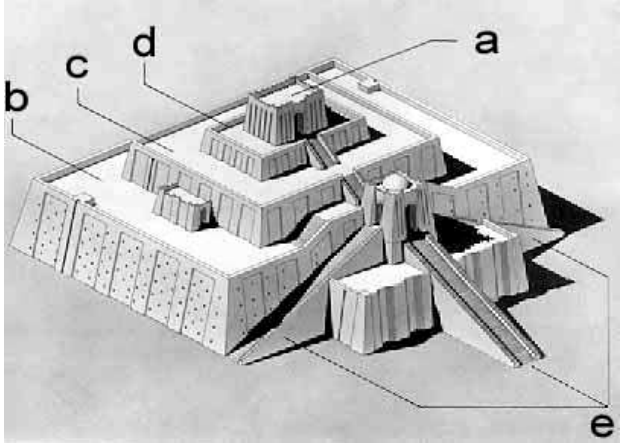

Què era el santuari? Quina lletra el representa ?

5.- Per què no es conserven aquests monuments ?

6.- Per què utilitzaven la ceràmica vidrada?

7.- Per què s'utilitzaven els relleus?

8.- Què eren les esteles ?

Pàgs. 158-159

1.- Quins avantatges presenta la situació d'Egipte ?

2.- Quines regions podem distingir a Egipte ? Com són ?

3.-

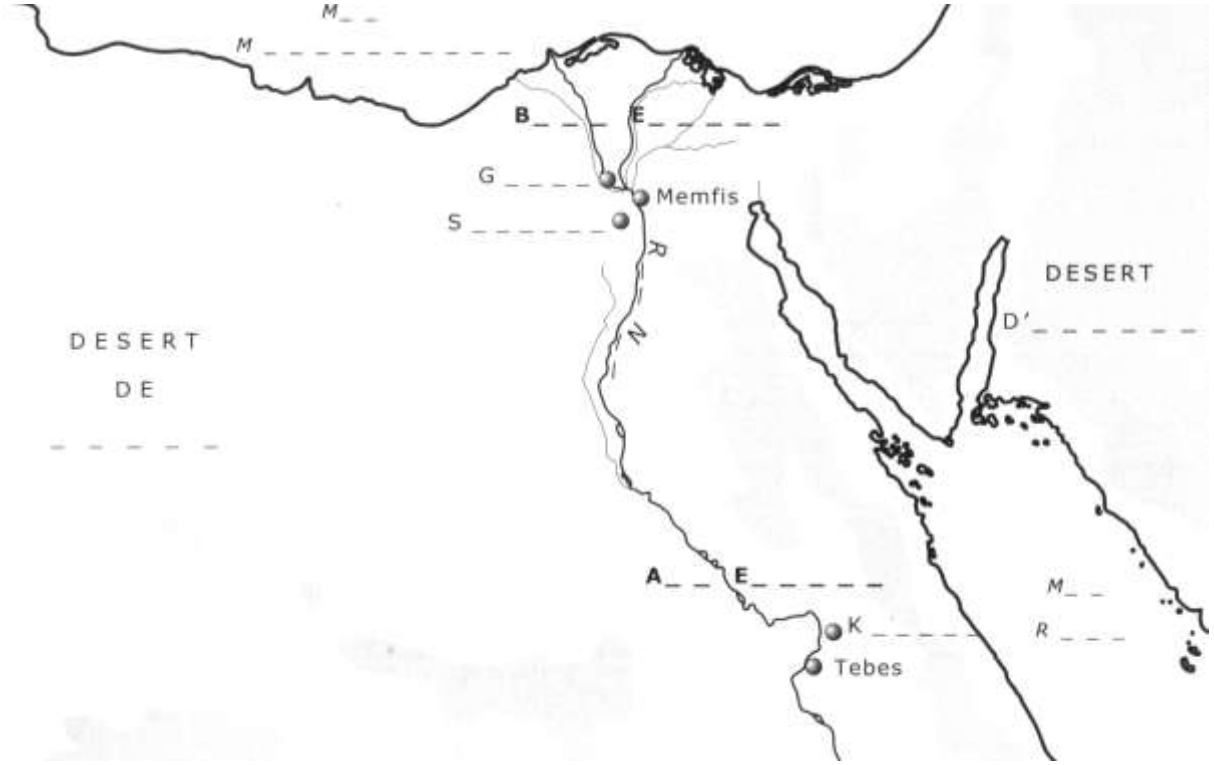

Observant el mapa completa els noms:

4.- A quina època de l'any té lloc la crescuda del riu Nil? Per què?

5.- Com van aprendre, els egipcis, a controlar les crescudes ?

6.- Què va permetre aquest fet?

7.- Quins avenços tècnics van aconseguir els egipcis ?

Pàgs. 160-161

1. Qui era el faraó ?

2. Com era el poder del faraó ?

3. Què vol dir que es creien d'origen diví ?

4. Quines funcions tenia ? (5)
   -
   -
   -
   -
   -

5. Qui era el primer ministre o visir ?

6. Qui eren els privilegiats ?

7. Qui eren els escribes ?

8. Com vivien els pagesos? Quines obligacions tenien ?

9. Qui eren els esclaus ?

10.- Quines són les característiques de l'escriptura jeroglífica ?

Ampliació :

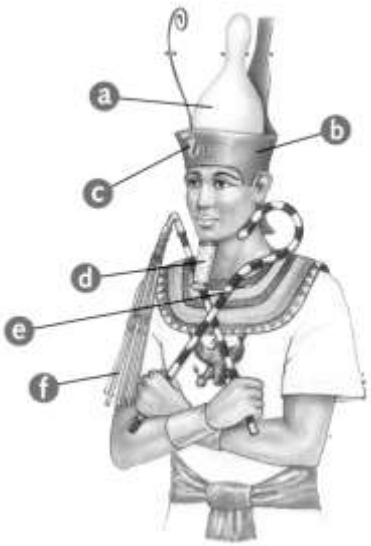

- Completa el dibuix amb els següents noms:

  - corona del Baix Egipte
  - fuet
  - barba
  - corona de l'Alt Egipte
  - cobra
  - ceptre

Pàgs. 162-163

1.- Quin era el paper dels pares a les famílies egípcies ?

2.- Quin era el paper de les dones ? Quines feines feien ?

3.- Quin era el paper de les filles ?

4.- Què menjava la gent del poble ?

5.- I la gent rica ?

6.- Com anaven vestits els egipcis ?

Pàgs. 164-165

1.- Què vol dir que els egipcis eren politeistes?

2.- Cita 4 divinitats egípcies.

-
-
-
-

3.- Qui era Ra ? Dibuixa'l

4.- Qui era Anubis? Dibuixa'l

5.- Què eren els amulets ?

6.- Quina funció tenien els temples ?

7.- Quina era la tasca dels sacerdots ?

8.- De què estaven formats els humans segons els egipcis ?

9.- Què calia fer, segons els egipcis, per accedir a la vida eterna?

10.- Què havia de fer el difunt per entrar en el més enllà ?

11.-

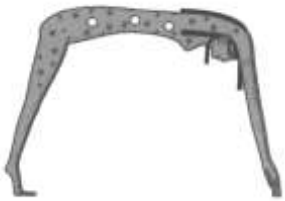

Què és un sarcòfag ?

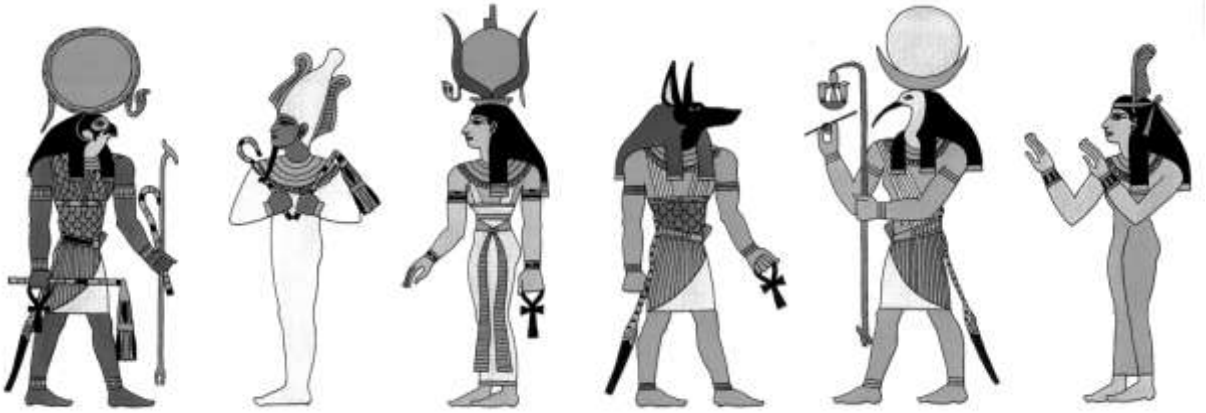

Ampliació:

- Completa aquests dibuixos de déus egipcis amb els següents noms: ISIS - OSIRIS - MAAT - THOT - NUT - ANUBIS - RA

Pàgs. 166-169

1.- Què vol dir que l'arquitectura egípcia era arquitravada ?

2.-

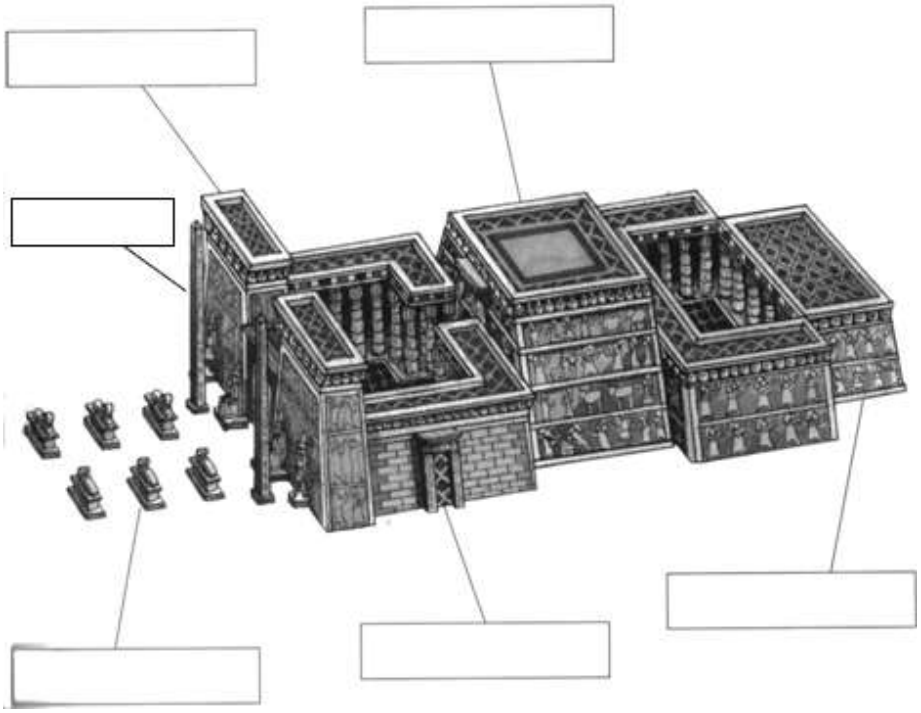

Com eren els temples ?

Situa les diferents parts del temple en el dibuix:

- Obelisc
- Pati
- Piló
- Santuari
- Sala hipòstila
- Avinguda de les esfinxs

3.- Què representen les pintures?

4.- Quines característiques tenien ?

5.- Per què els egipcis construïen grans tombes ?

6.-

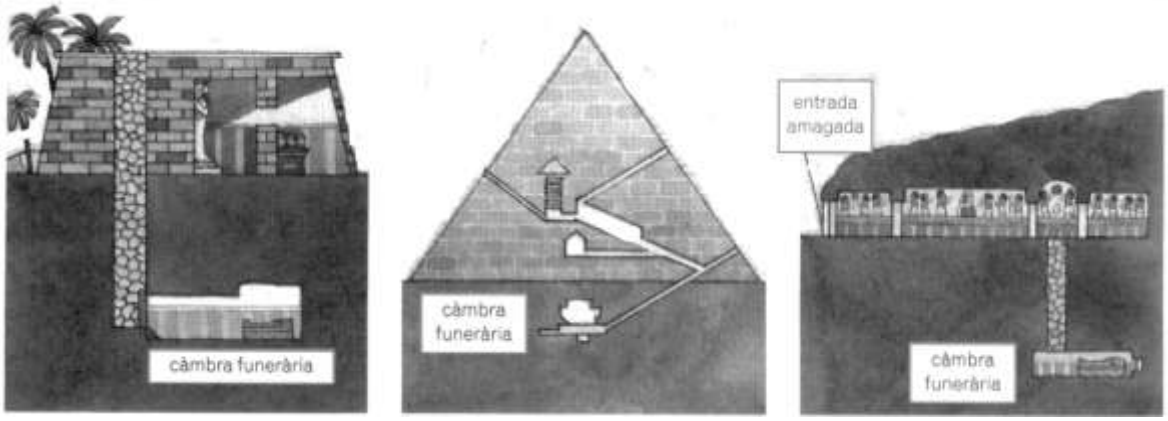

Situa a sota de cada tomba el seu nom : PIRÀMIDE - MASTABA - HIPOGEU

7.- A on es conservaven els òrgans més delicats ?

8.-

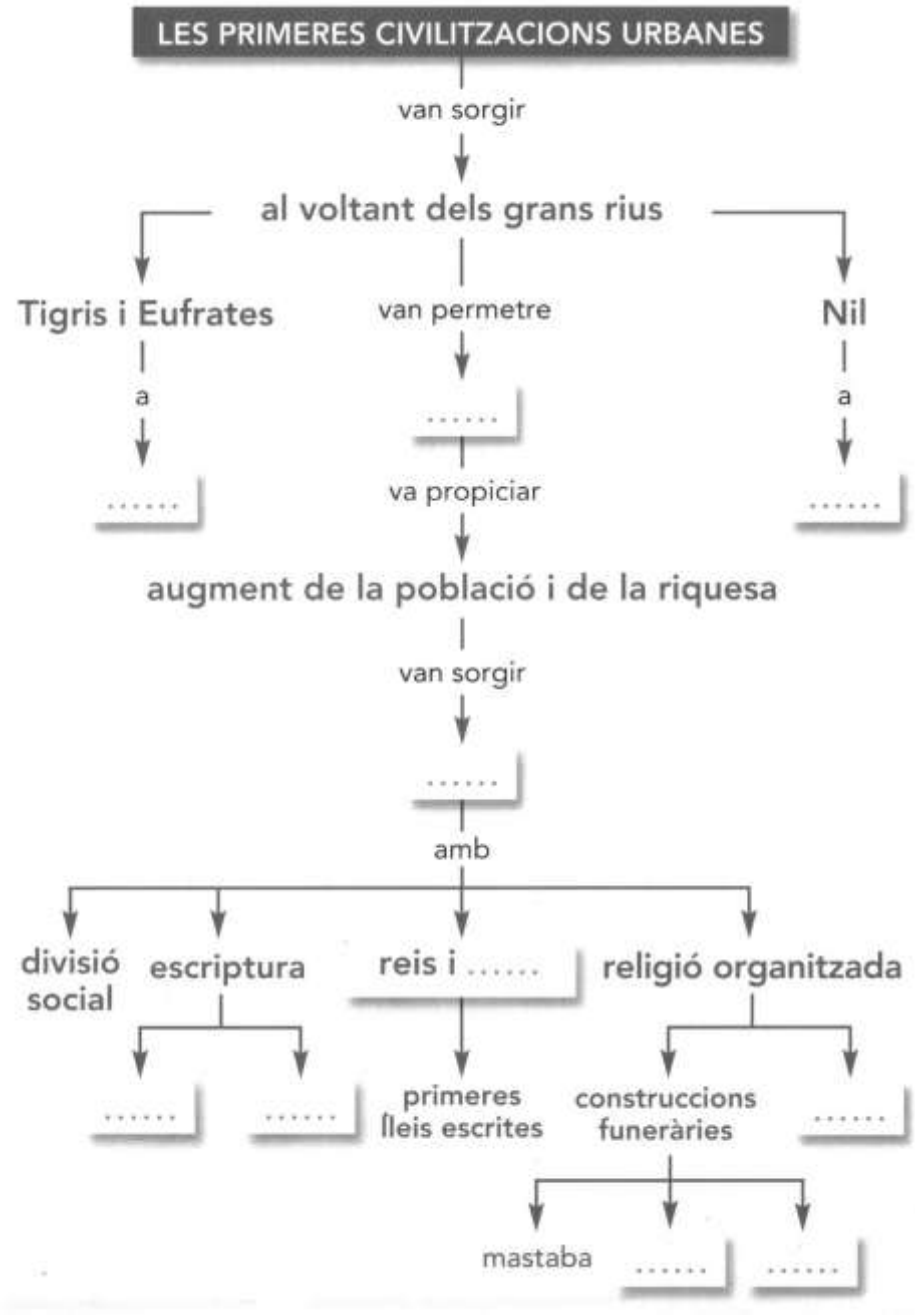

Què era el "*Llibre dels Morts* " ?

Defineix:
FARAÓ:

ESCRIBA:

ZIGURAT: (Dibuixa)

PIRÀMIDE: (Dibuixa)

MASTABA: (Dibuixa)

HIPOGEU: (Dibuixa)

- A quines zones i a quina època van sorgir les primeres civilitzacions? Quines van ser?

- En què fonamentaven la seva prosperitat aquestes civilitzacions ?

- Quines activitats van propiciar el naixement de l'escriptura ?