Problemes 1r curs CI
Nom:_____
Data:_____

• La Núria va a plegar bolets i en troba 4, la Clàudia en troba 3. Quants n'han torbat entre totes dues?

REPRESENTACIÓ VISUAL

OPERACIÓ

DADES

RESPOSTA

_____

• El Guillem es menja 1 castanya cada dia, quantes se n'haurà menjat en 2 dies?

REPRESENTACIÓ VISUAL

OPERACIÓ

DADES

RESPOSTA

_____