Nom: ..... Data: .....

Fem problemes

z1 A - 9
FITXA 1

1)

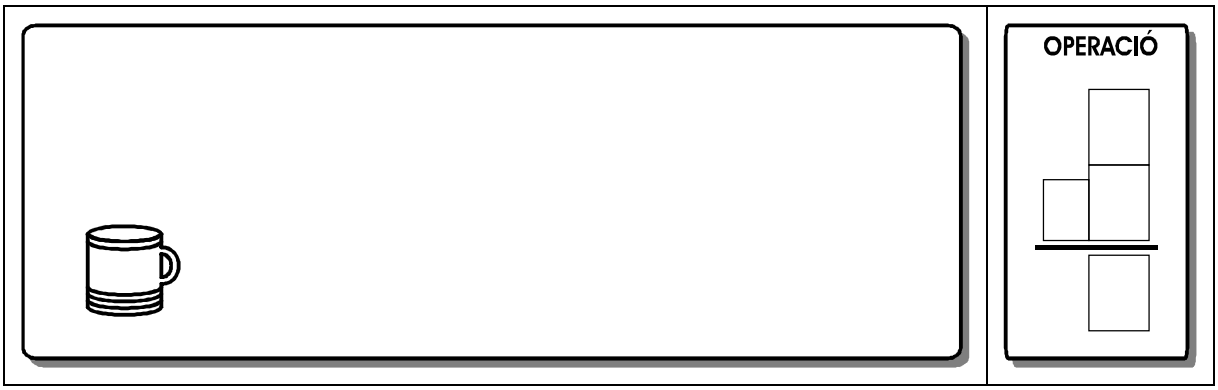

L'Anna té a casa 6 blaves. Avui la mare li ha comprat una caixeta amb 3 taronges. Quantes tasses té ara l'Anna?

Resposta: L'Anna té ..... tasses.

1)

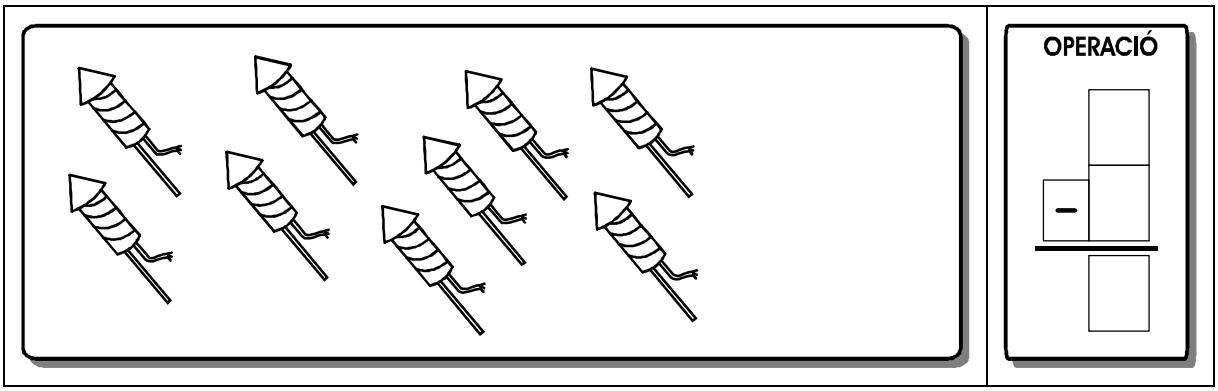

Per la festa tenim 9 .
Aquest matí hem llançat 4 .
Quants coets queden per llançar?

Resposta: Queden ..... coets per llançar.