Nom: ..... Data: .....

Fem problemes

z1 A - 9
FITXA 4

1) L'àvia ens ha portat una bossa amb 5 .

L'Aina i els seus germans s'han menjat 3 .

Quants crosants queden?

	OPERACIÓ

Resposta: Queden ..... crosants.

2) La caixeta del Pol té 4 i la caixeta del Pep té 3 .

Quants daus tenen entre tots dos?

	OPERACIÓ

Resposta: Entre tots dos tenen ..... daus.