Nom i cognom: _____ Data: _____

Matemàtiques

FITXA 2

MULTIPLICACIONS D'UNA XIFRA

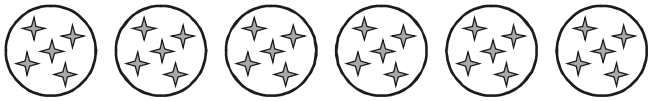		30
5 + 5 + 5 + 5 + 5 + 5	5 x 6	

1/ Primer mira el model de dalt i després completa els forats segons correspongui.

a)

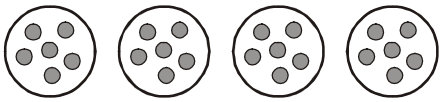	

b)

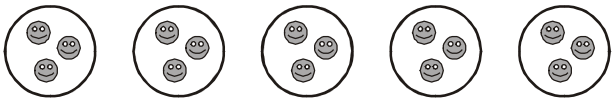	

c)

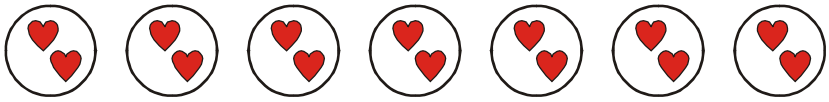	

d)

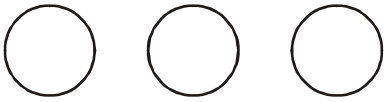	
	5 x 3