Nom..... Curs 4t

Data.....

AVALUACIÓ TEMA 10

PLÀNOLS I MAPES

1. Mira les fotografies i posa on estan situats els objectes

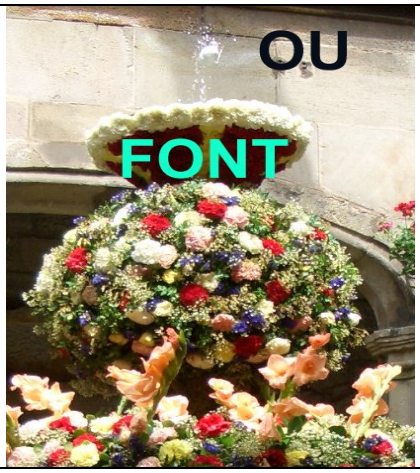	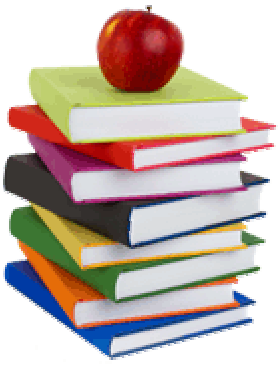
L'ou és ……..la font	Els llibres són ……..la poma

2.

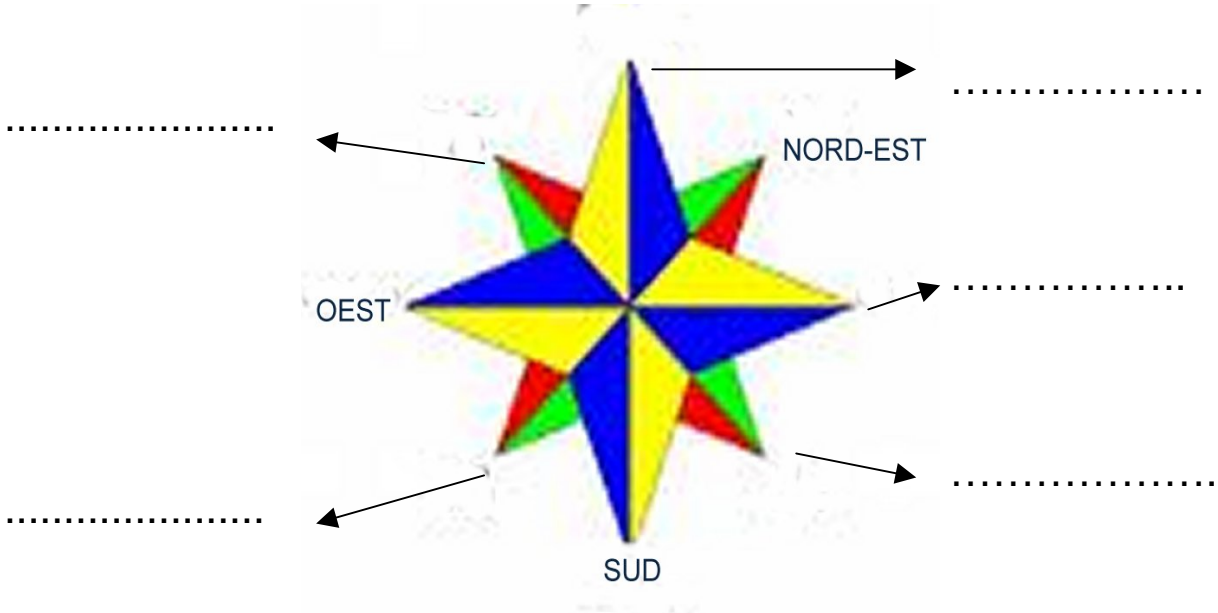

Posa els punts cardinals on correspongui

3.

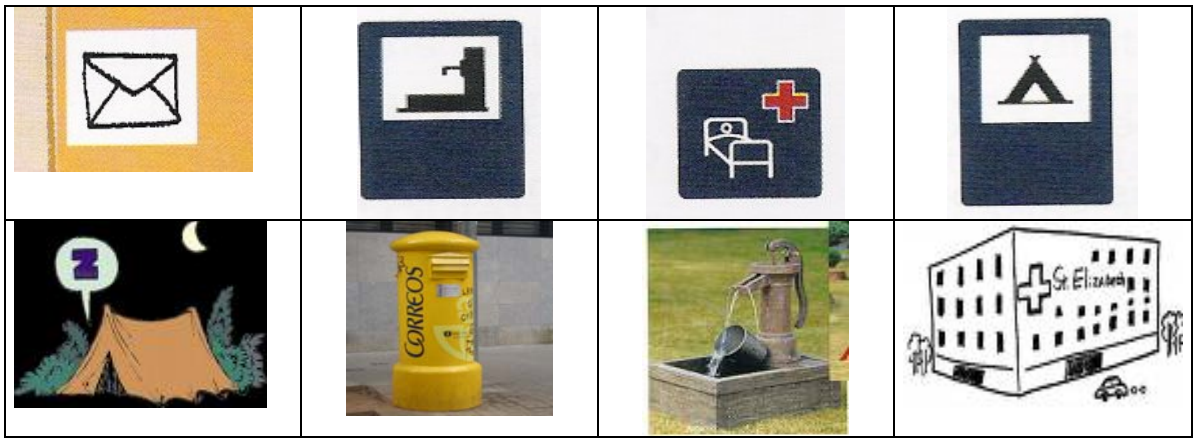

Uneix els símbols amb l'objecte que representen:

4. Quines diferències hi ha entre aquests dos mapes de Catalunya?

1) 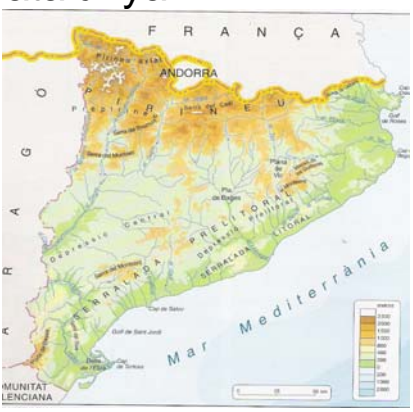

2) 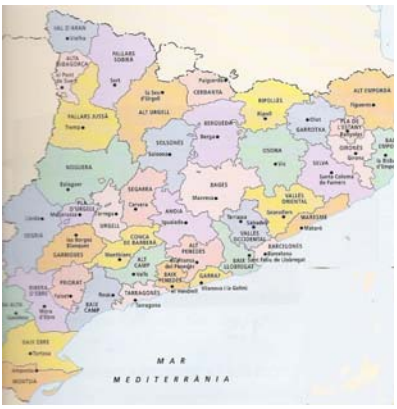

1)El mapa …….. ens indica……

2)El mapa ……. ens indica……

5. Escriu a sota de cada tipus d'escala el seu nom:
escala gràfica i escala numèrica

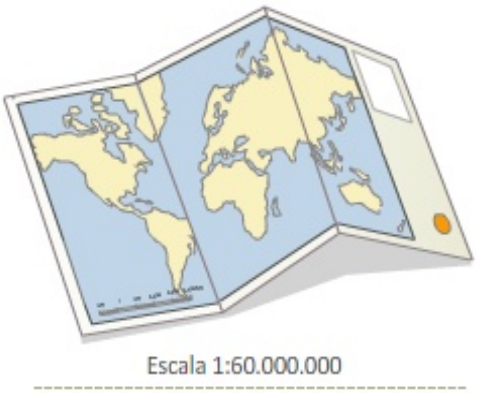	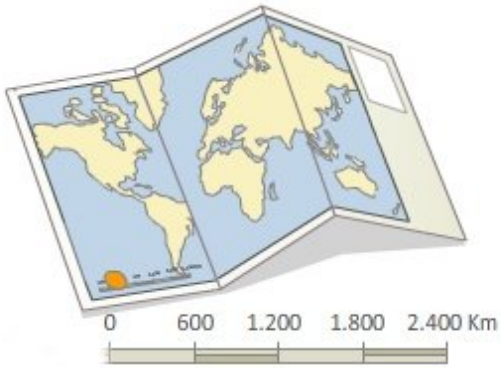